Happy birds

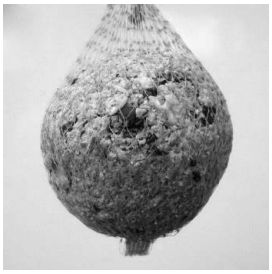

Een vetbol helpt vogels de winter door te komen.

De vetbol heeft een massa van 84 gram en een gemiddelde dichtheid van 0,96 g/cm^3.

2p **32** Bereken het volume van de vetbol.

1p **33** Je ziet drie afbeeldingen van de bol die in een bekerglas met water is gelegd.
Welke afbeelding geeft de plaats van de vetbol in het water juist weer?

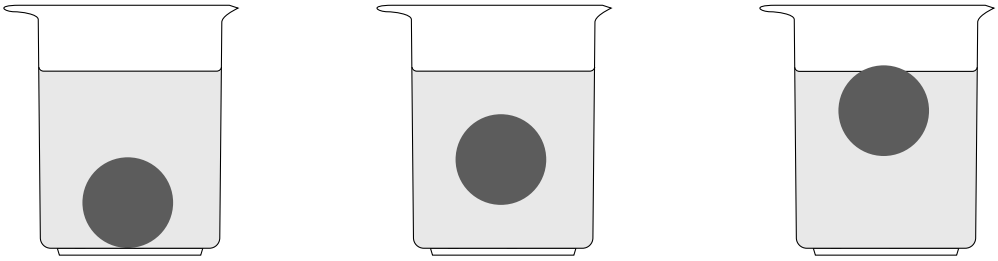

A **B** **C**

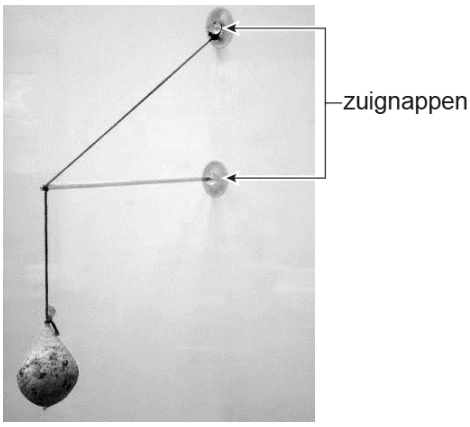

De vetbol zit met een constructie aan het raam.

1p **34** De zuignappen zijn van plastic.
→ Noteer een materiaaleigenschap die plastic geschikt maakt voor deze toepassing.

3p **35** In de uitwerkbijlage staat een schematische afbeelding van de constructie met krachten in punt P.

→ Bepaal met een constructie de resulterende kracht van F_s en F_z. Noteer de grootte van deze kracht onder de afbeelding.

Happy birds

35

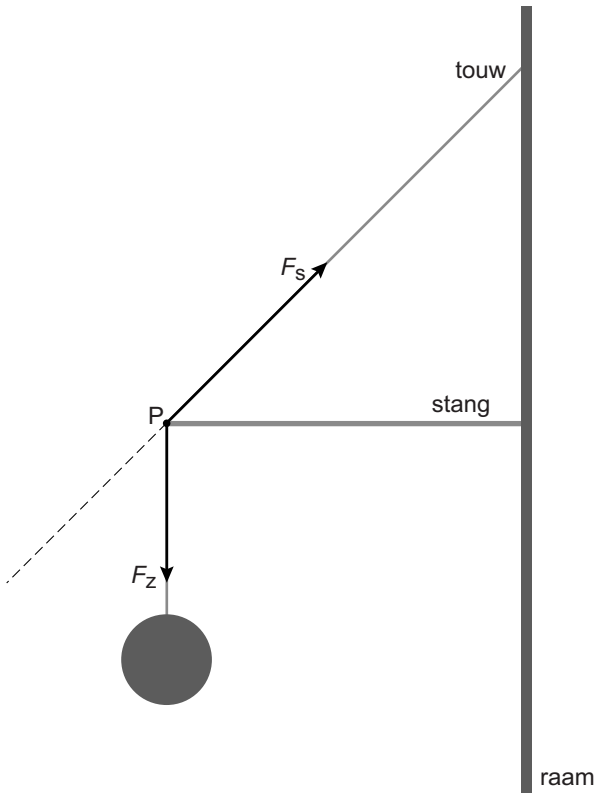

Bepaal met een constructie de resulterende kracht van F_s en F_z. Noteer de grootte van deze kracht onder de afbeelding.
krachtenschaal: 1 cm ≙ 0,40 N

F_{res} = …… N